MASSE	Séquence 2	Séance 4
CE1	TRACE ÉCRITE AVEC CONCLUSION	

	Réaliser une barquette de graines de 123 g.	
	La balance électronique affiche ……..	
	La barquette de graines réalisée pèse …….	
	Il y a des …….. 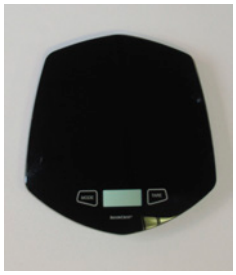 Ex : La balance de cuisine Le nombre s'affiche une fois l'objet posé.	